Partons en voyage en Égypte ancienne

BIENVENUE À L'EXPÉDITION DE WADI EL-HUDI EN ÉGYPTE !

Wadi el-Hudi se trouve dans le sud de l'Égypte, un pays d'Afrique.

Il y a 4000 ans, Wadi el-Hudi était un site important pour les anciens Égyptiens. Dans le désert, ils ont trouvé une ressource minérale rare: un minéral violet appelé améthyste. Ces bijoux violets étaient des objets précieux que le pharaon offrait à des personnes privilégiées, comme des princesses.

Avant de commencer...
Nous allons voyager à Wadi el-Hudi en Égypte.

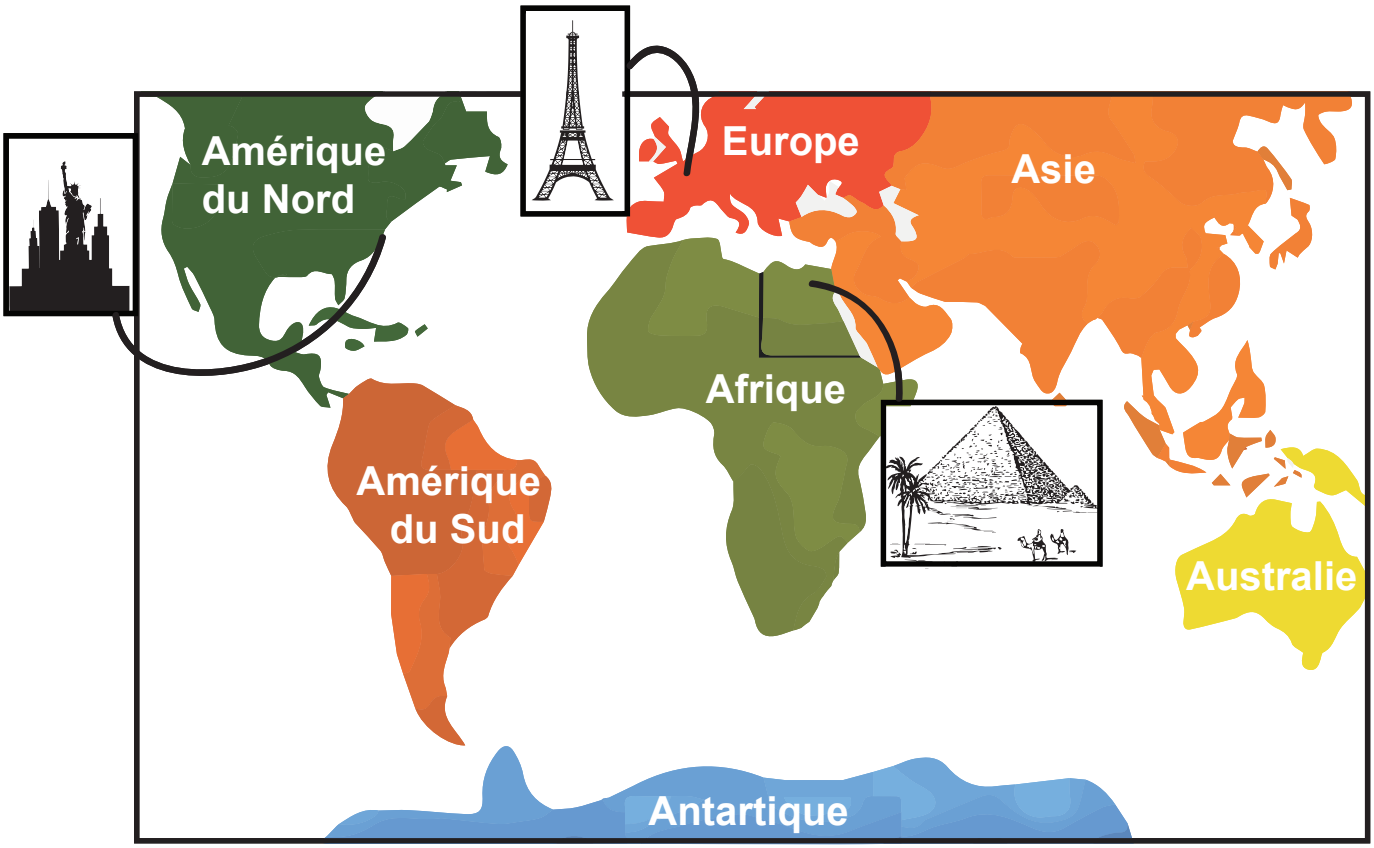

Retrouve sur la carte où les anciens Égyptiens habitaient !

1

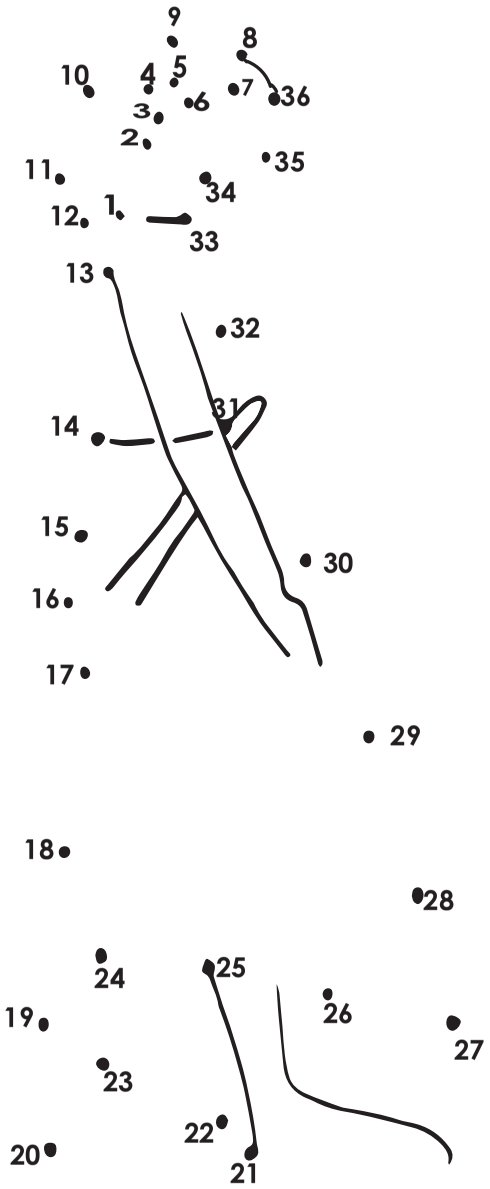

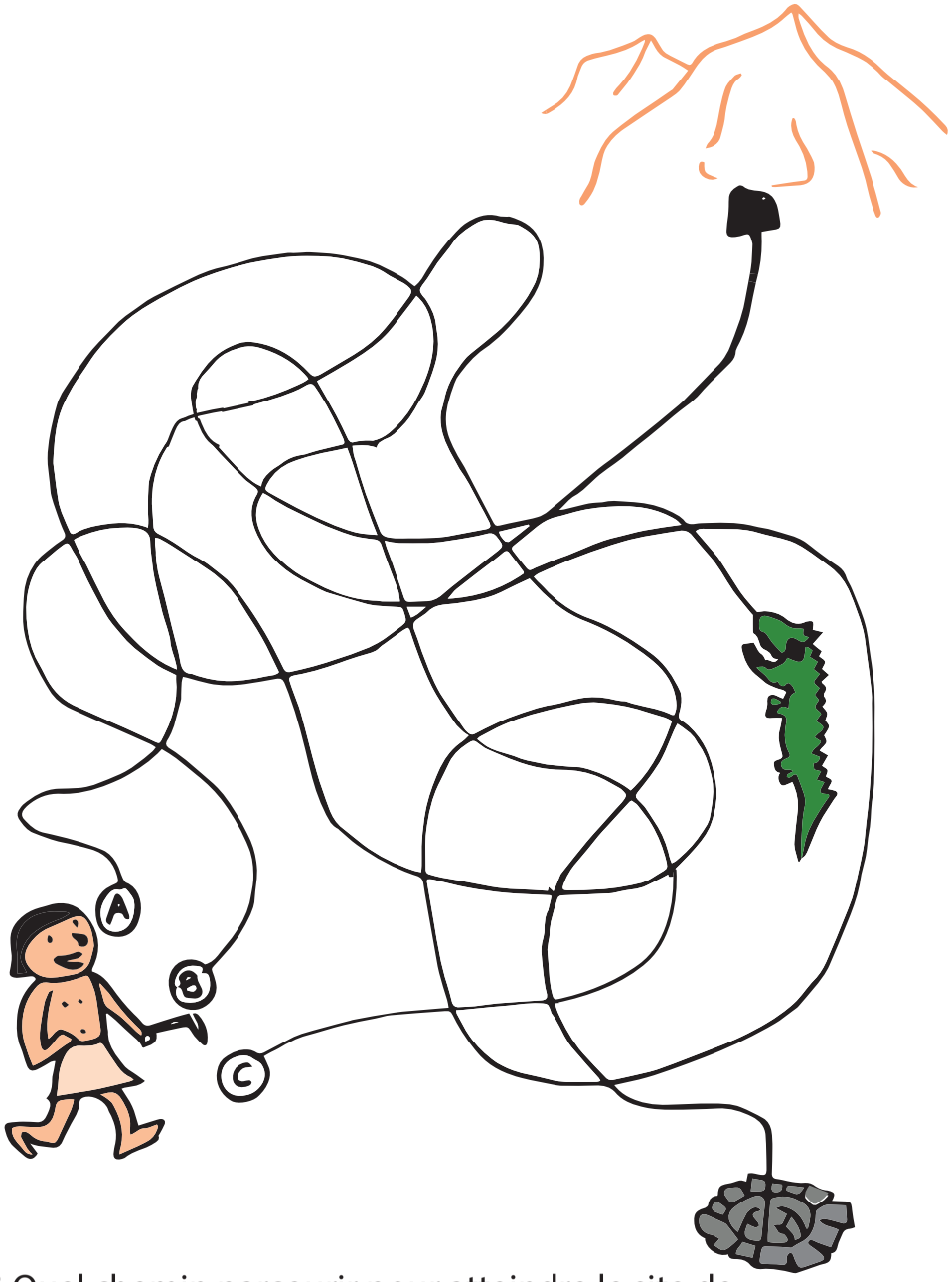

Une stèle a été trouvée sur le site archéologique. Relie les points de 1 à 36 pour découvrir ce qu'elle représente !

2 Quel chemin parcourir pour atteindre le site de Wadi El-Hudi? Attention aux pièges !

3

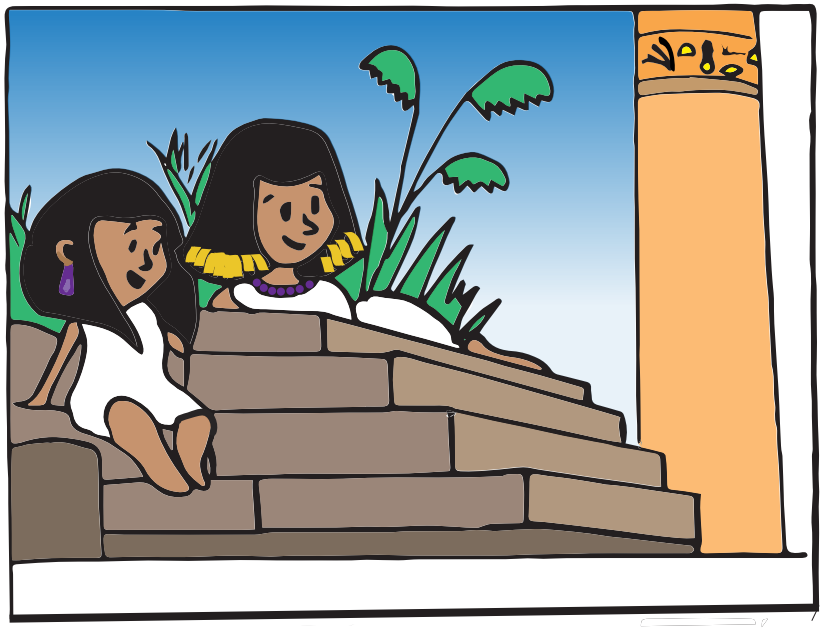

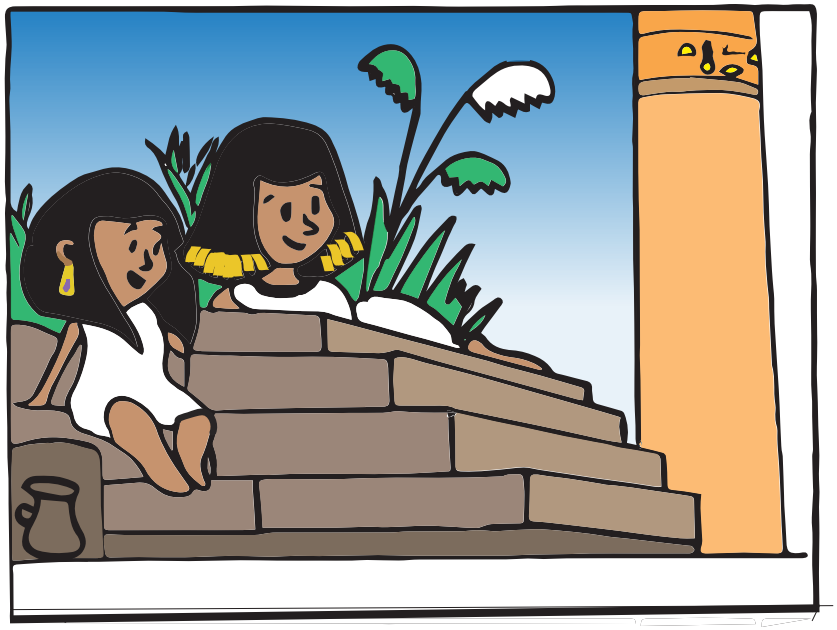

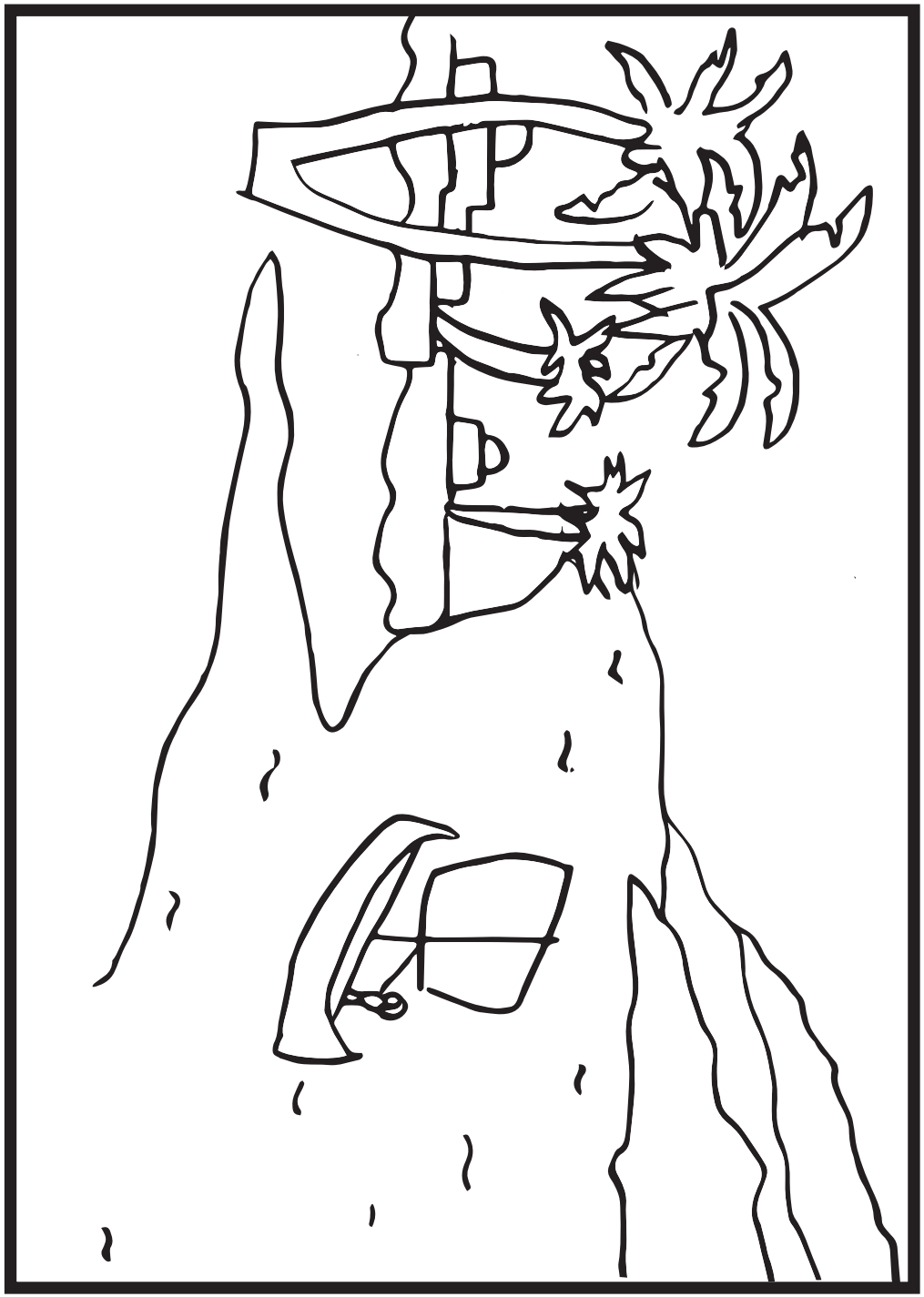

Trouve les 5 erreurs qui se sont glissées dans le second dessin

5

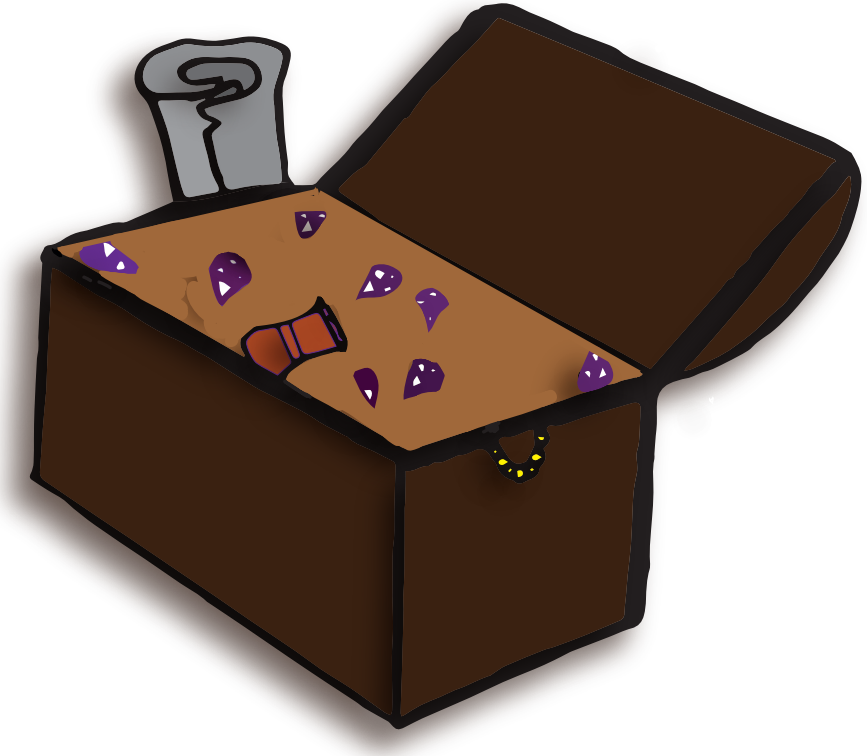

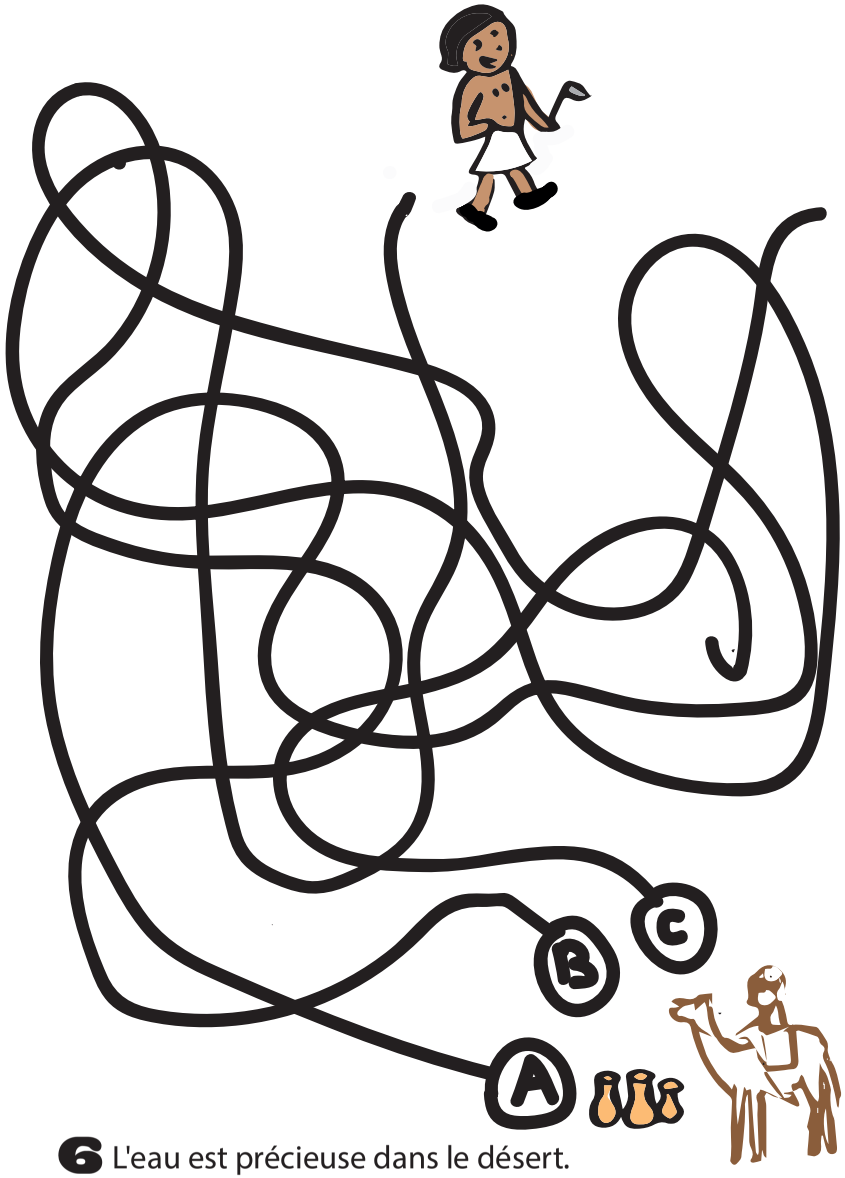

Plusieurs améthystes (pierres fines de couleur violette) sont dans le coffre. Combien en comptes-tu ?

6 L'eau est précieuse dans le désert.
Quel chemin doit prendre Seti et son chameau pour donner de l'eau au mineur?

7

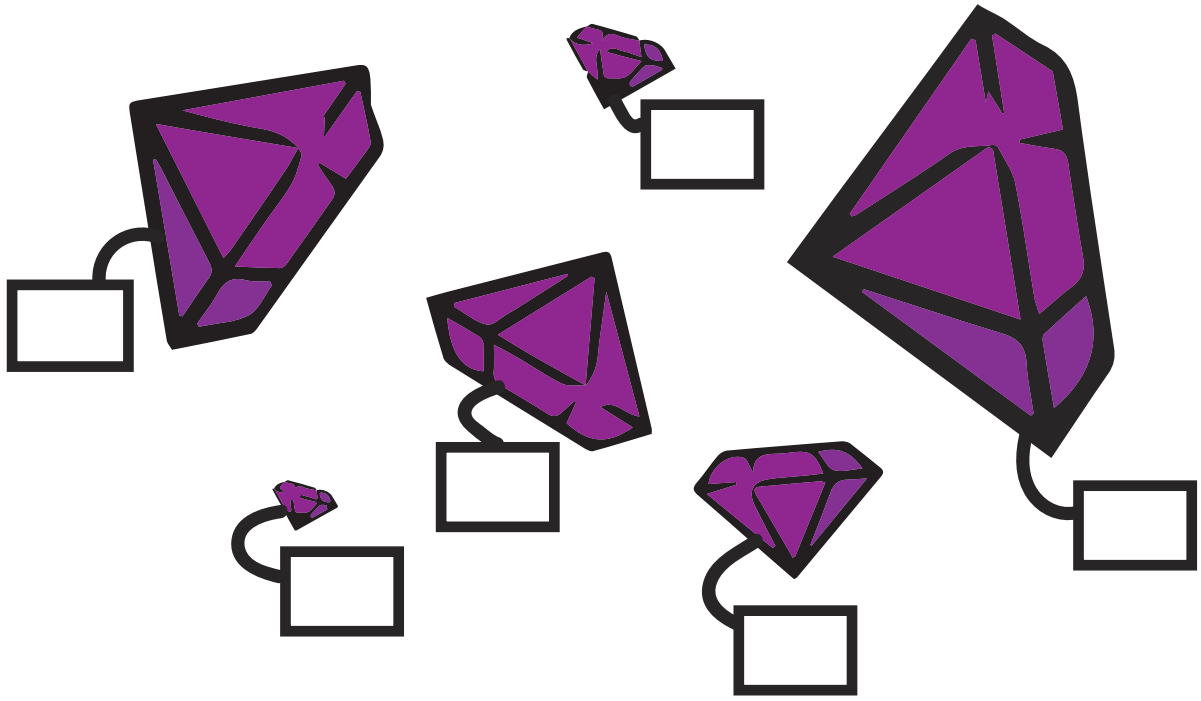

Numérote de 1 à 6 les améthystes venant de Wadi El-Hudi, de la plus petite à la plus grande.

8

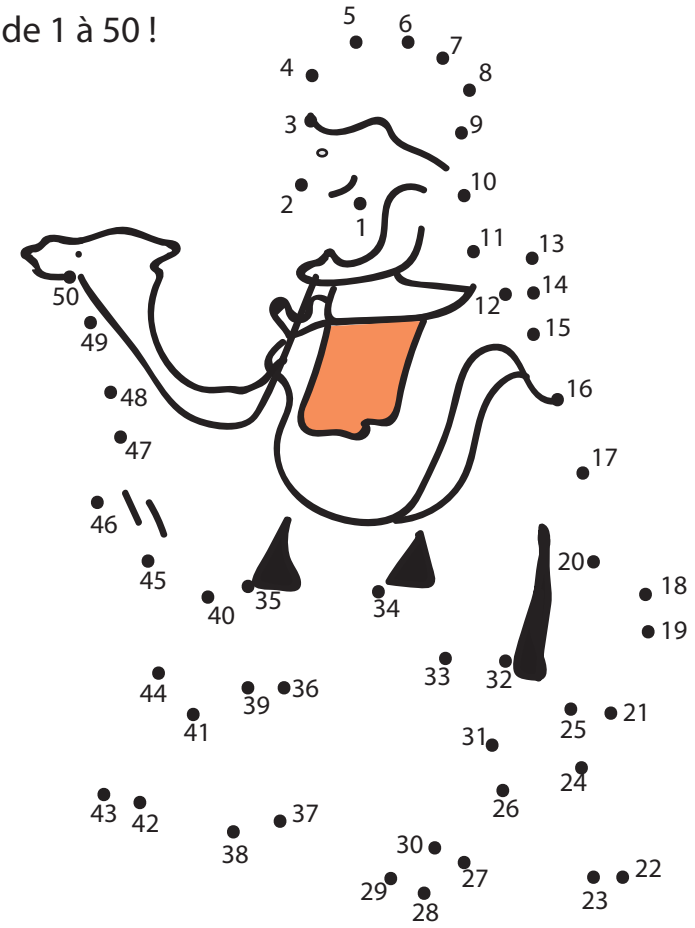

Relie les points de 1 à 50 !

9

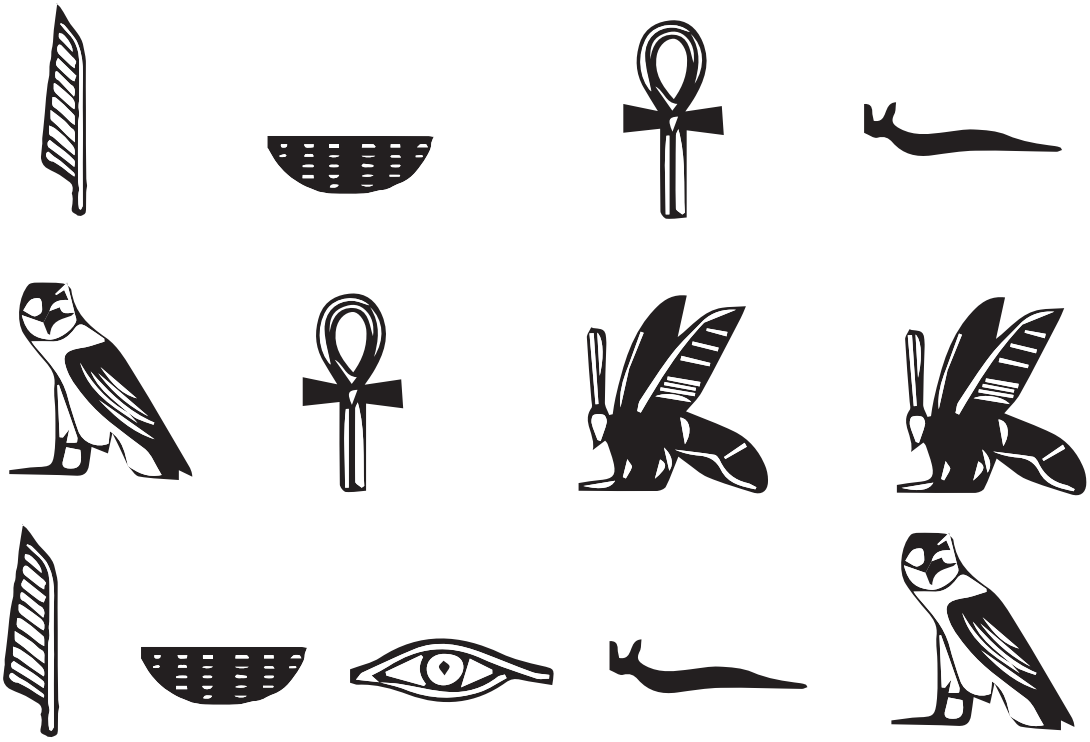

Les anciens Égyptiens utilisaient des dessins d'animaux, d'objets ou de personnes pour représenter un mot ou un son. Ces signes sont appelés hiéroglyphes.
Fais correspondre les hiéroglyphes par pair. Lequel n'a pas son double?

10

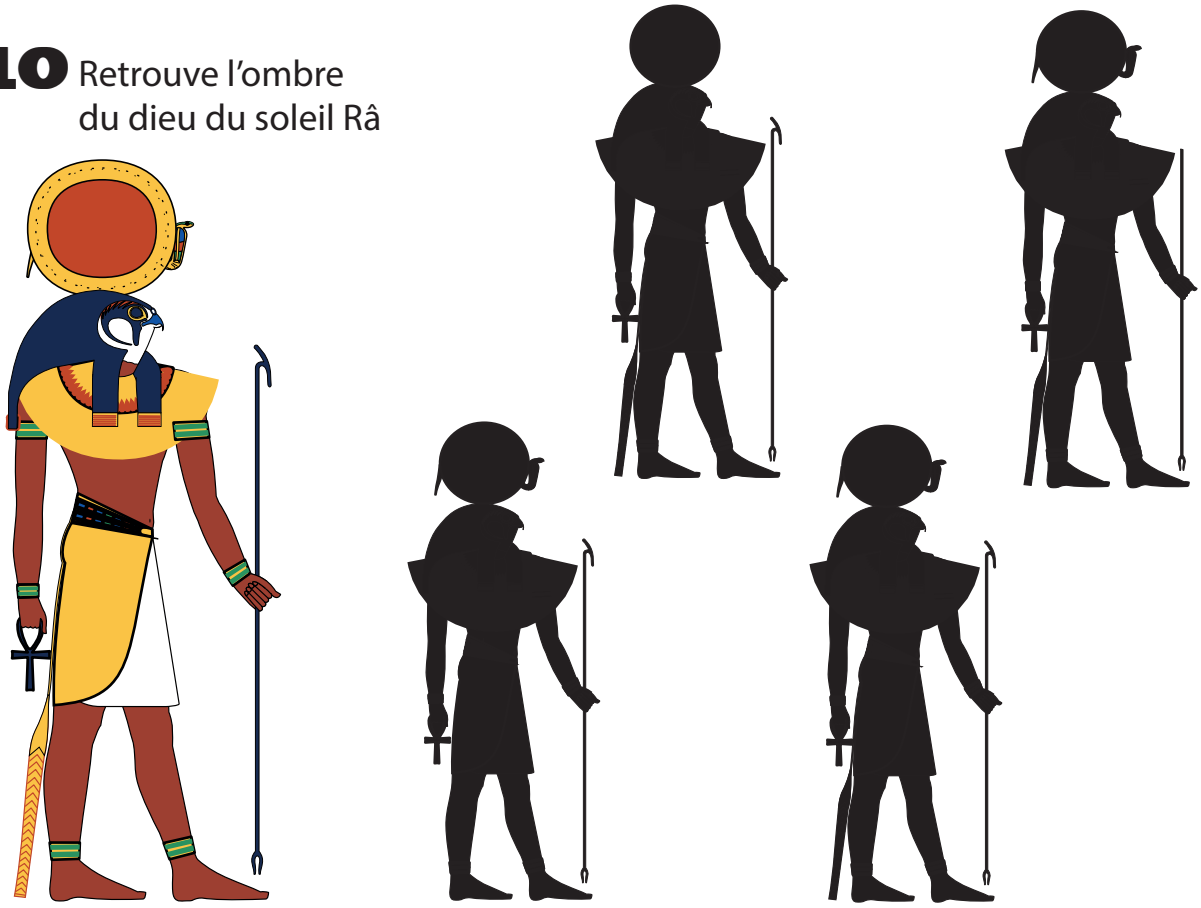

Retrouve l'ombre du dieu du soleil Râ

Solutions

2 Le mineur doit prendre le chemin B.

3

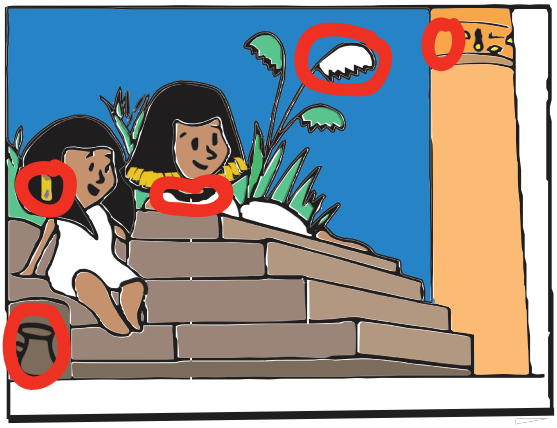

Les cinq différences sont:

9

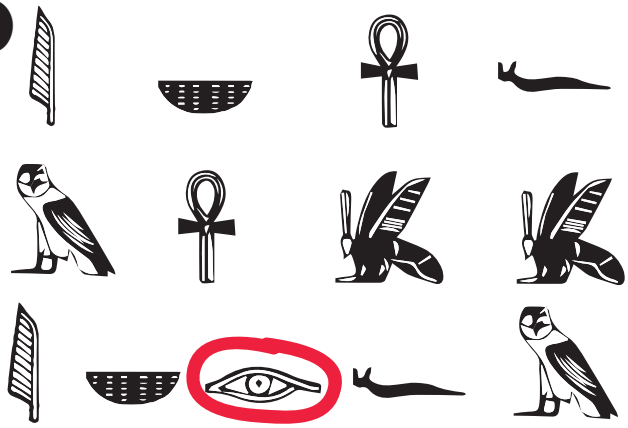

5 Il y a 8 améthystes dans le coffre.

6 Seti doit prendre le chemin A.

7

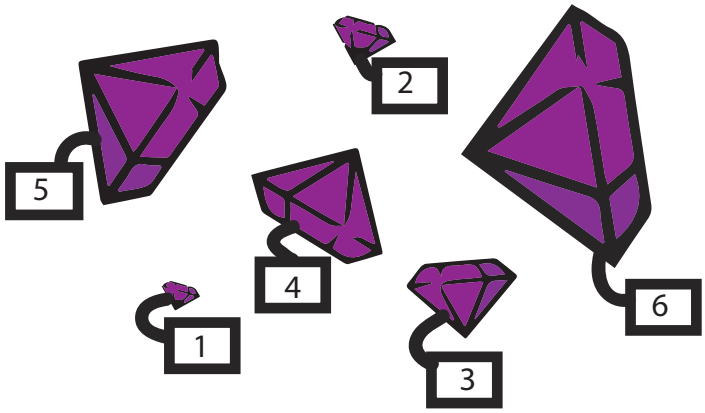

10

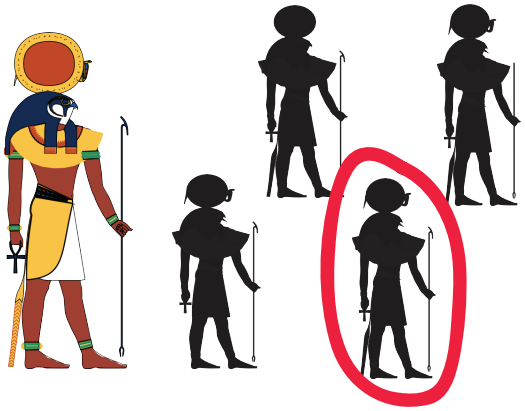